AULA 3a | FOLHA DE EXERCÍCIO
RESPOSTAS

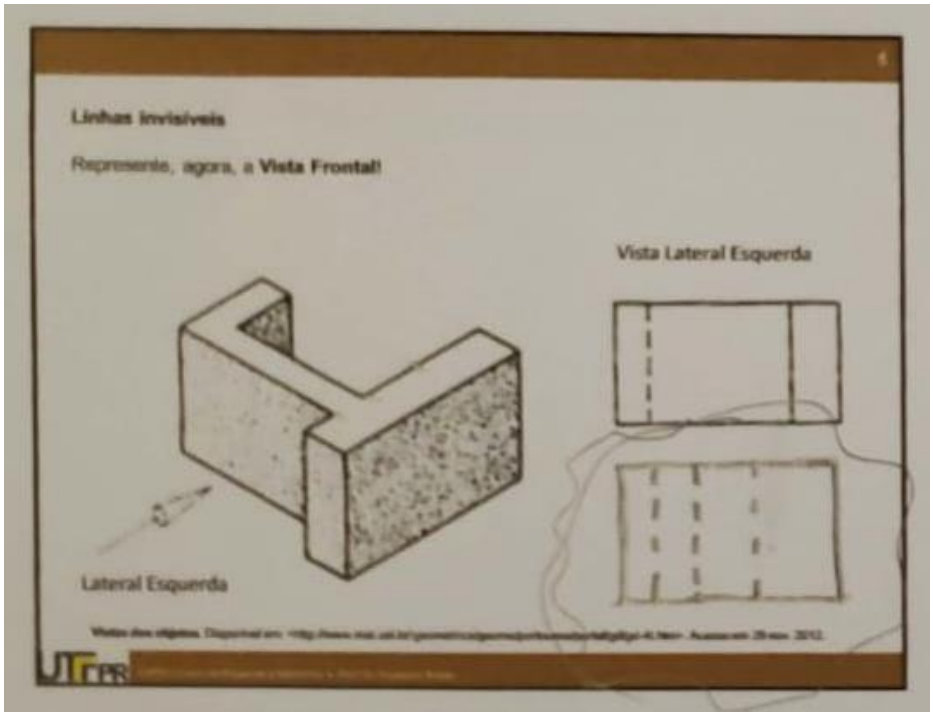

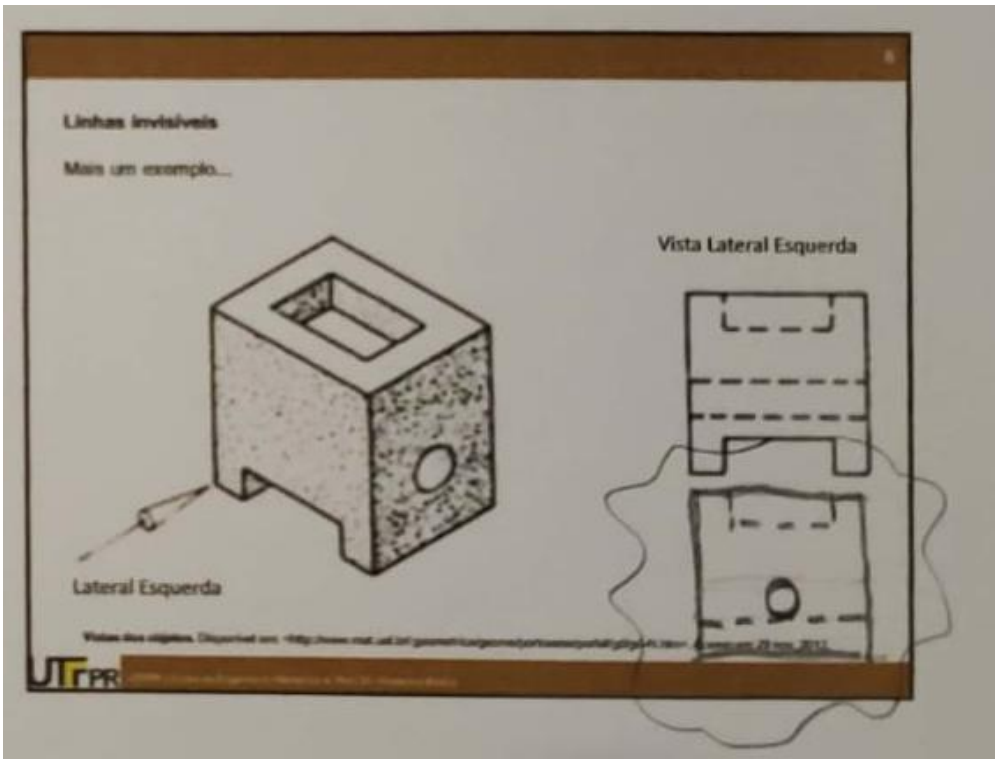

UTFPR

AULA 3a | FOLHA DE EXERCÍCIO

TEMA DOS EXERCÍCIOS: PESOS DE LINHAS

1. Veja a peça abaixo! Considerando uma malha de 4 x 4 cm, desenhe as três vistas solicitadas: vista frontal, vista lateral esquerda e vista superior.

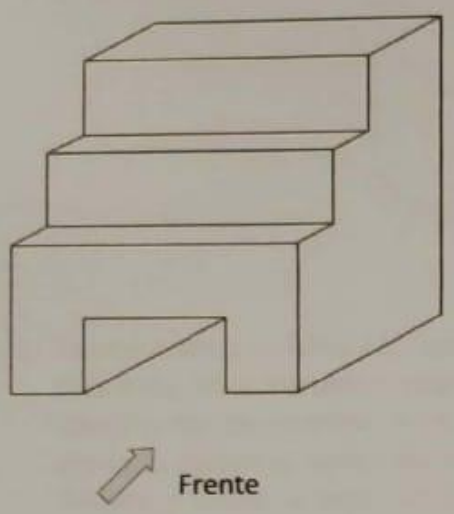

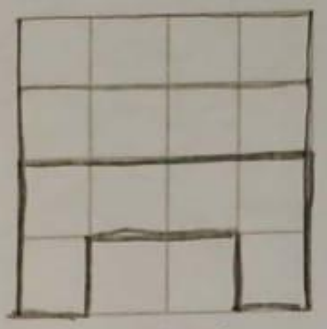

Vista frontal

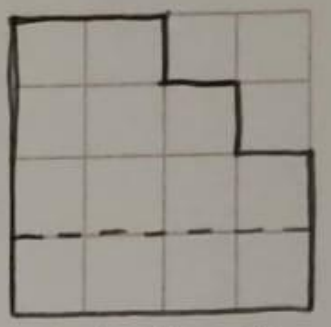

Vista lateral esquerda

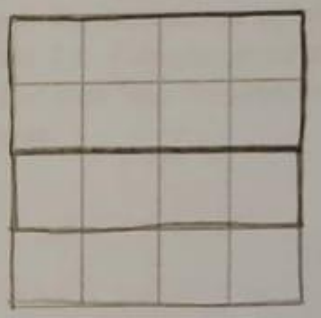

Vista superior

2.

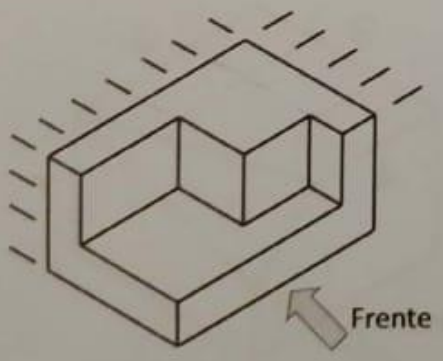

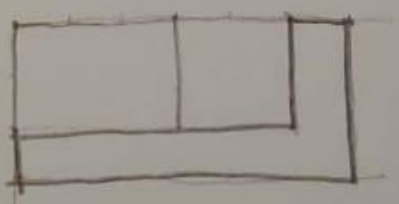

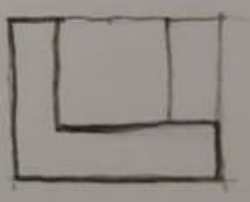

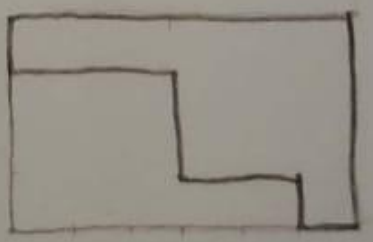

Agora, desenhe as mesmas três vistas da peça abaixo. Adote cada módulo igual a 1cm.

1.

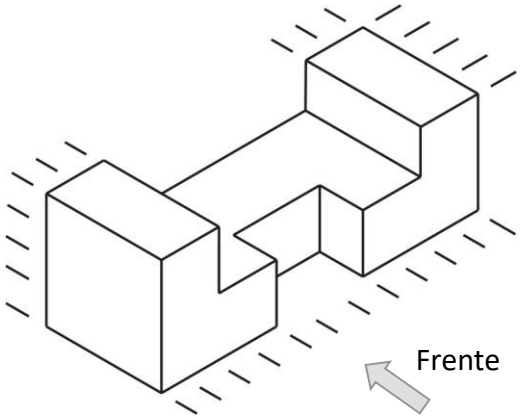

Em uma folha A3, faça todas vistas da peça abaixo (Vista frontal, Vista Lateral Esquerda, Vista Posterior, Vista Lateral Direita, Vista Superior e Vista Inferior). Adote cada módulo igual a 1cm.

2. Também em uma folha A3, faça todas vistas para a peça abaixo (Vista frontal, Vista Lateral Esquerda, Vista Posterior, Vista Lateral Direita, Vista Superior e Vista Inferior). Adote as medidas em centímetros. Após o desenho de todas as vistas, faça a planificação da peça em uma cartolina, utilizando a escala 2:1. Coloque umas abas para que possa montar. Recorte e monte a peça. Ao final, tire uma foto da peça montada e cole abaixo. A foto (impressão) pode ser em preto e branco.

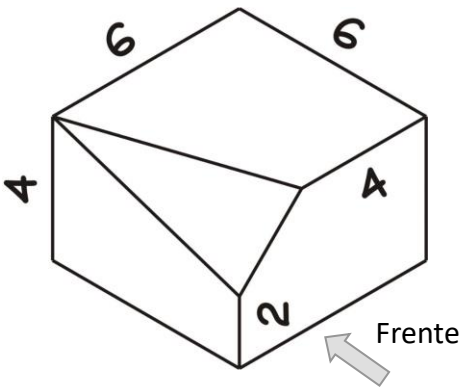

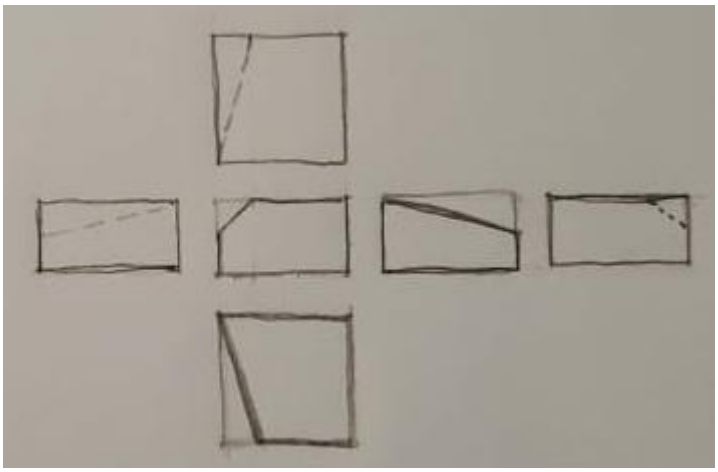

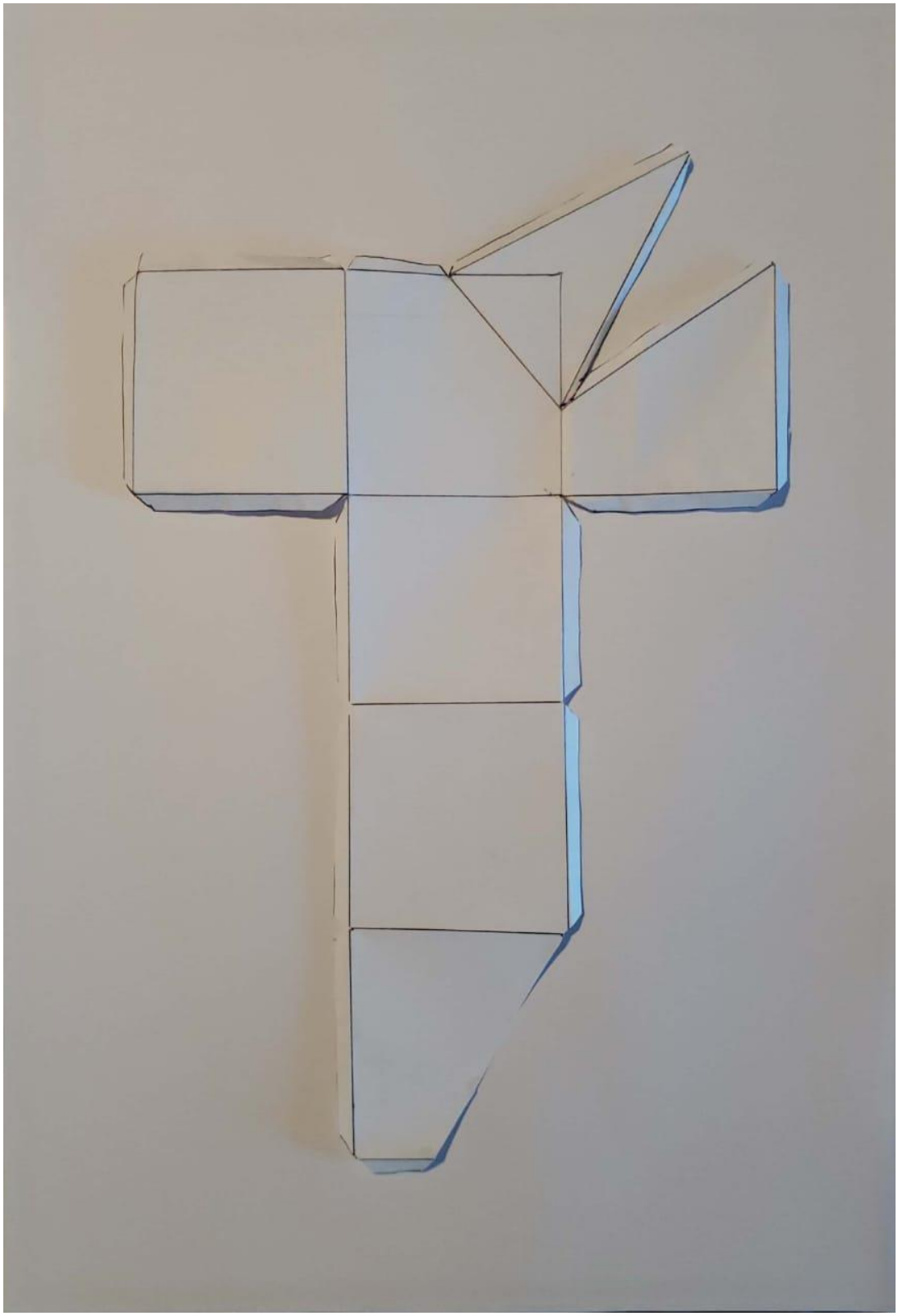

Exemplo de planificação. Material desenvolvido por aluno da turma.

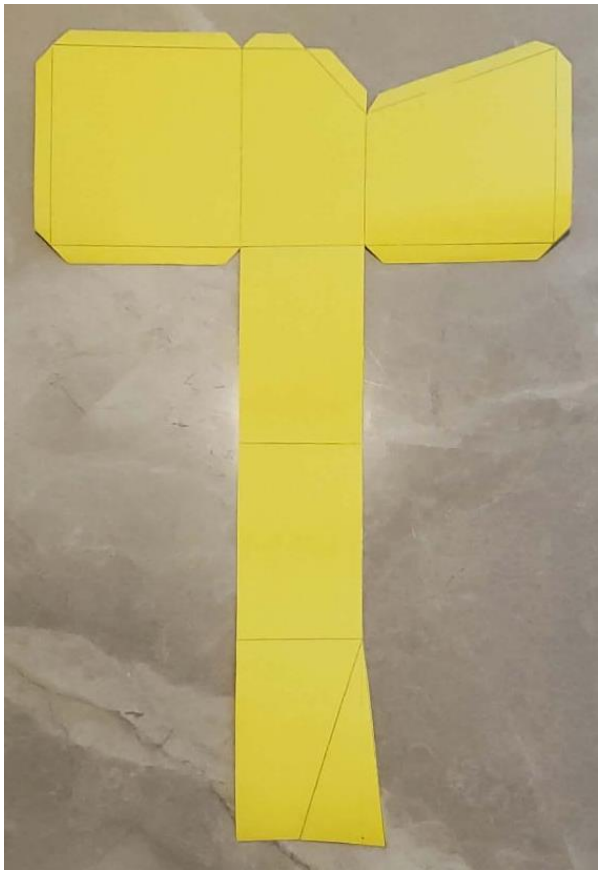

Exemplo de planificação. Material desenvolvido pelo professor.

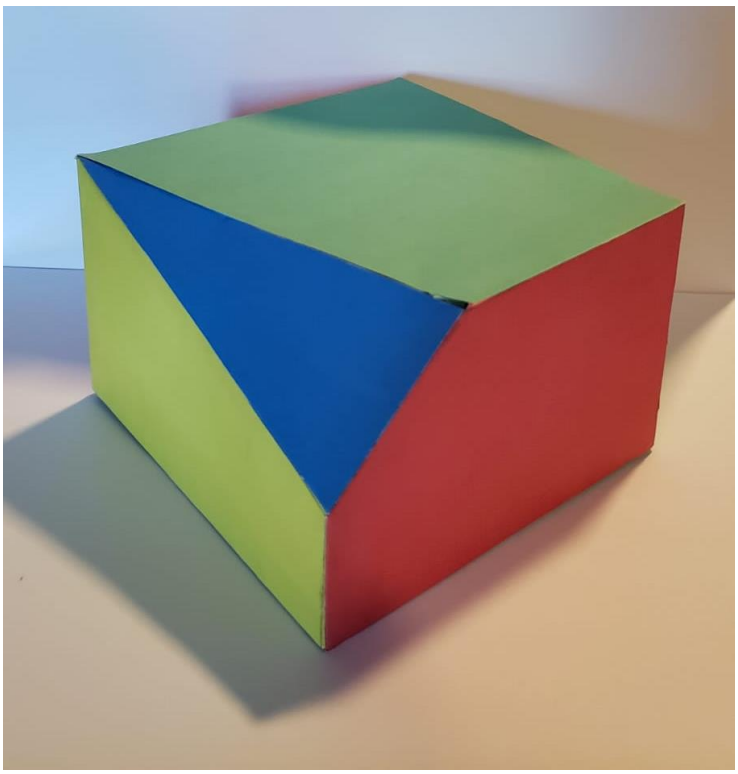

Exemplo de volume. Material desenvolvido por aluno da turma.

3. Após montar a peça em sala de aula, desenhe as vistas superior e posterior. Cole também uma foto da peça montada em sala de aula.

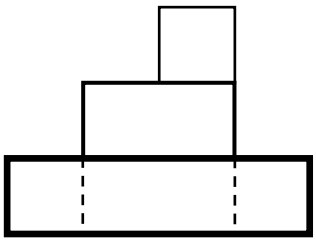

Vista Frontal

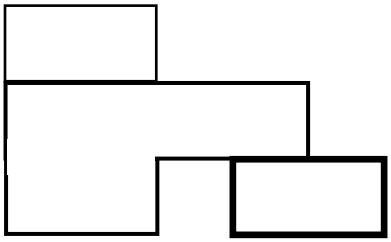

Vista Lateral Esquerda

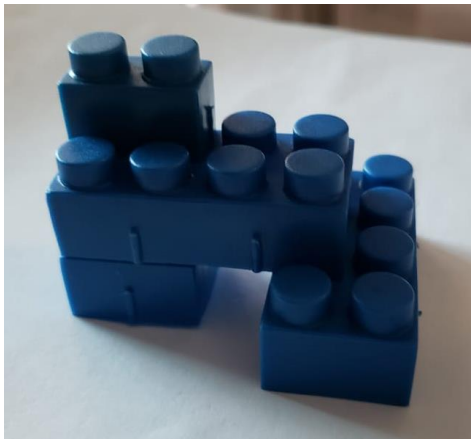

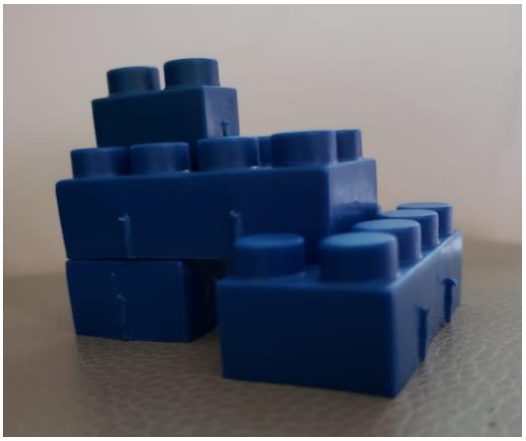

Montagem do volume.

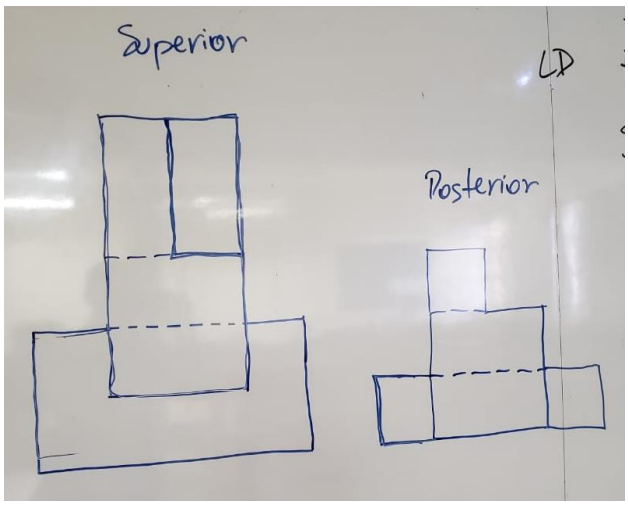

Vistas superior e posterior.